Le cercle trigonométrique

Les objectifs

1) Compléter un cercle en le cercle trigonométrique.
2) Placer des angles
3) Repérer le cosinus et le sinus d'un angle
4) Lire certaines formules trigonométrique (cos(-a), sin(-a), cos(a-b))

1)

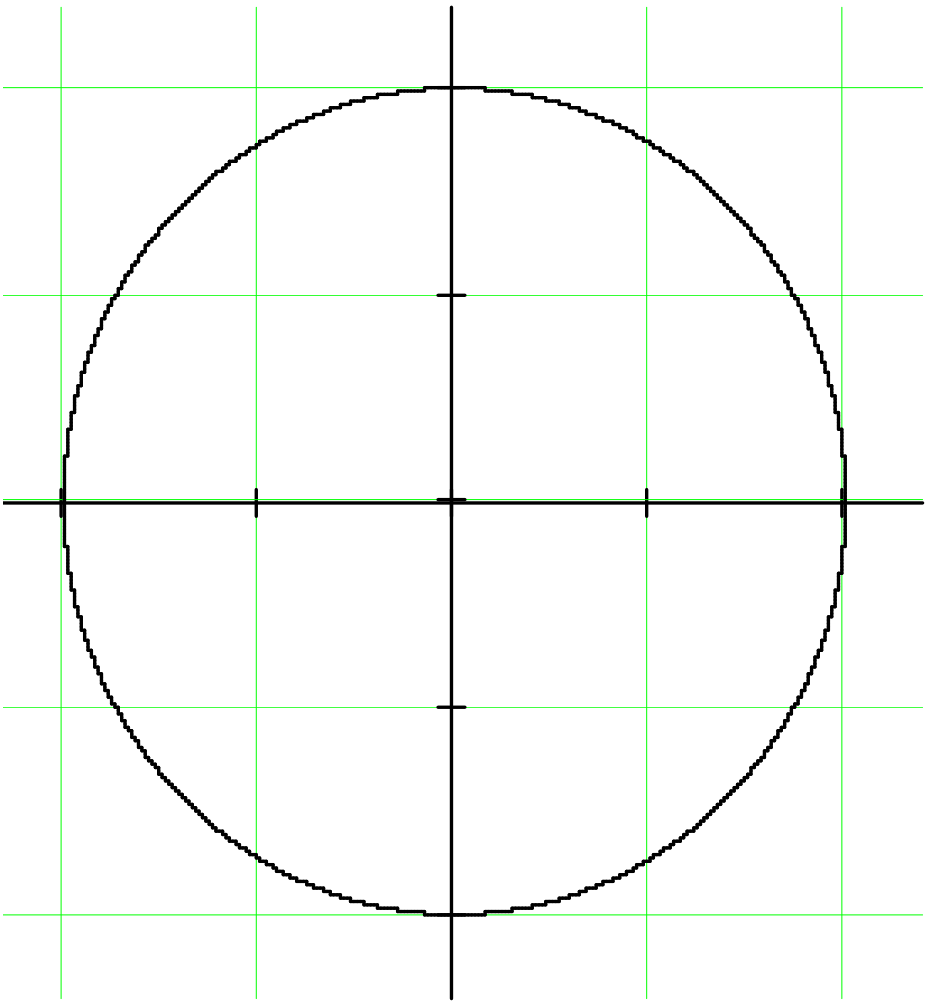

et 2)

…….....

…….....

…….....

…….....

3)

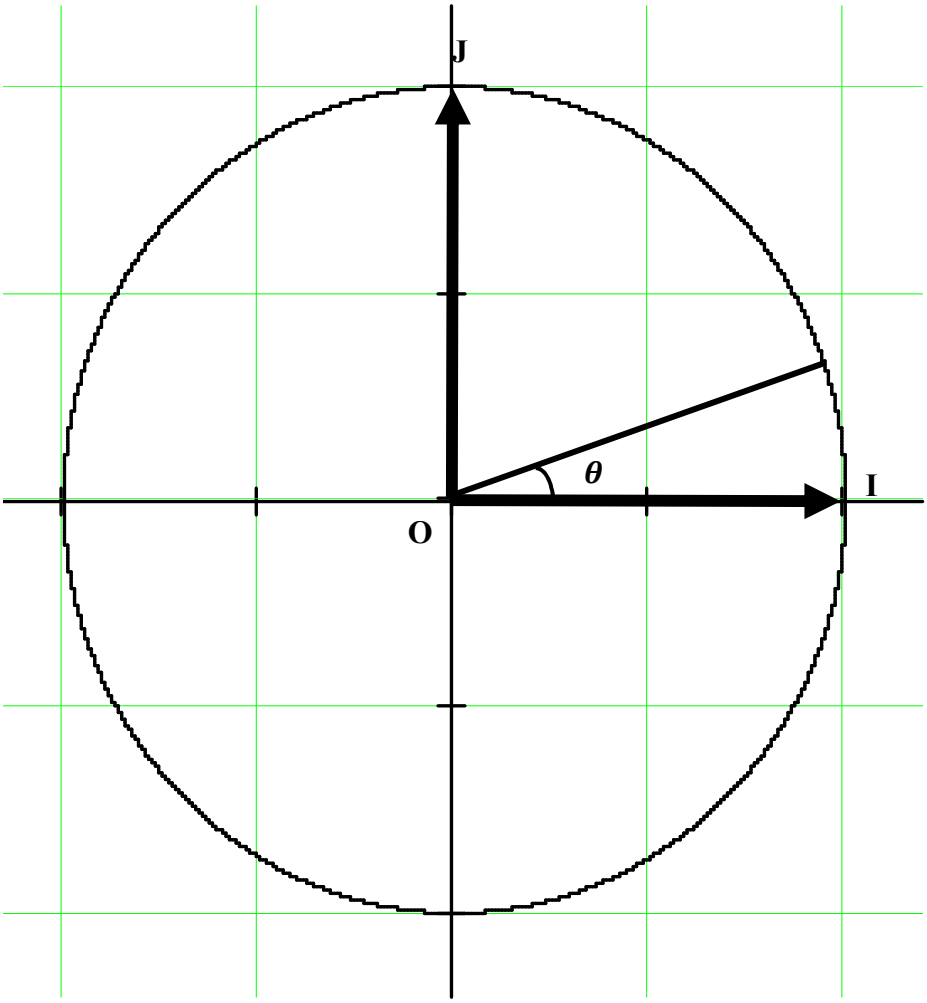

Repérer le cosinus et le sinus d'un angle

…….....

…….....

…….....

…….....

…….....

…….....

Un moyen mnémotechnique pour retenir les cosinus et sinus des angles remarquables :

θ	0	$\frac{\pi}{6}$	$\frac{\pi}{4}$	$\frac{\pi}{3}$	$\frac{\pi}{2}$
$\sin\theta$					
$\cos\theta$					

4)

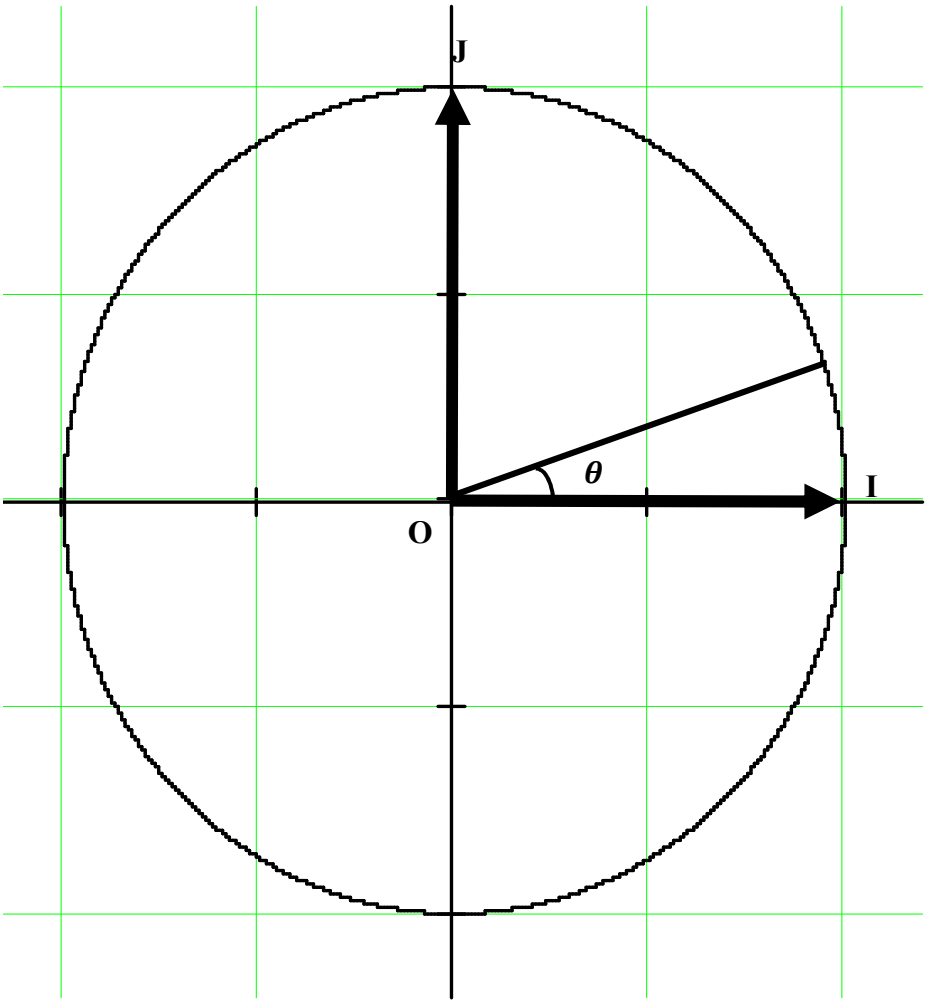

Lire les formules $\cos(-\theta)$ et $\sin(-\theta)$

……

……

……

……

……

……

……

……

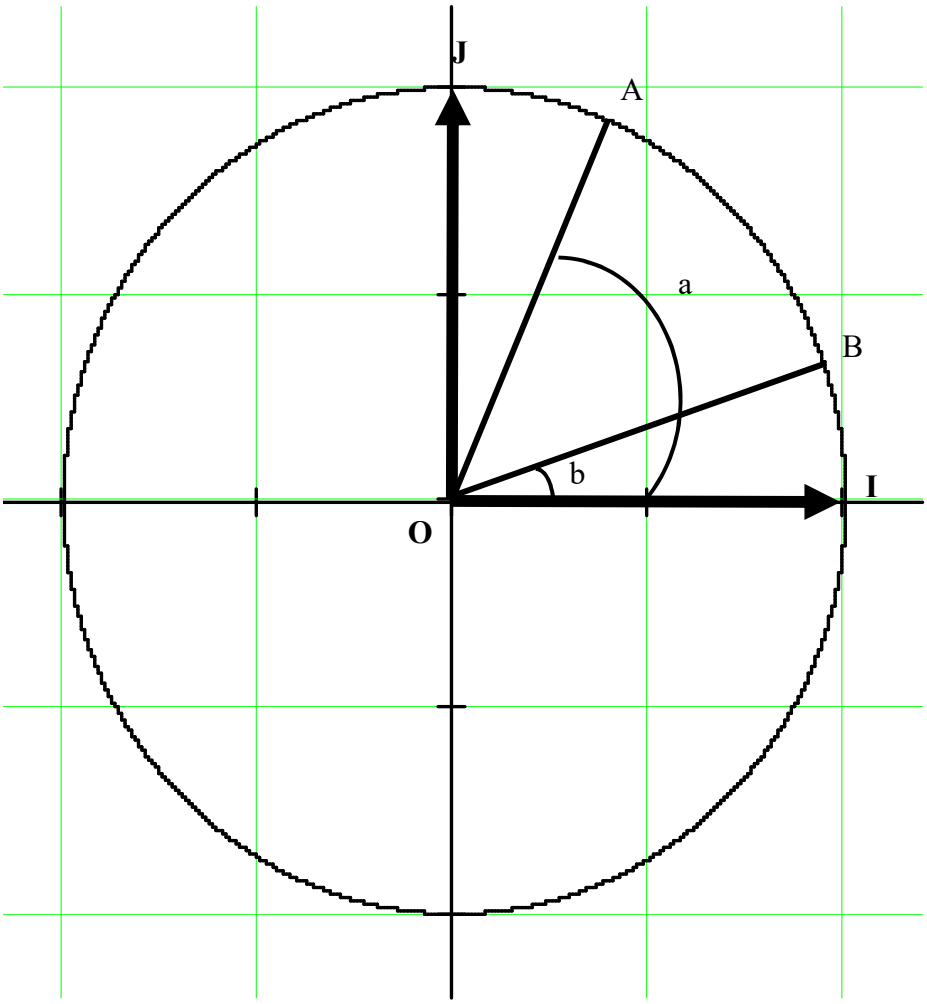

4bis) Lire la formule cos(a-b)

……

……

……

……

……

……

……

……

……